1

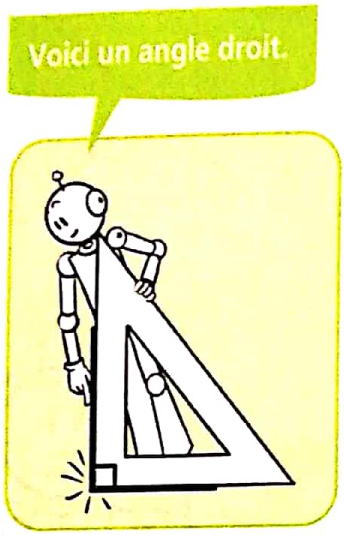

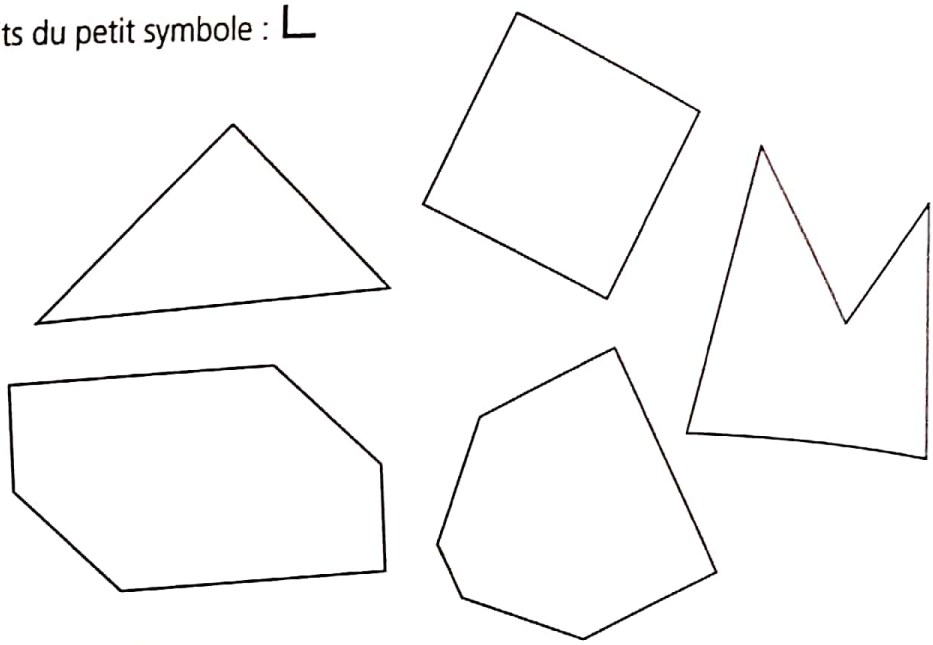

Marque tous les angles droits du petit symbole : ∟

2

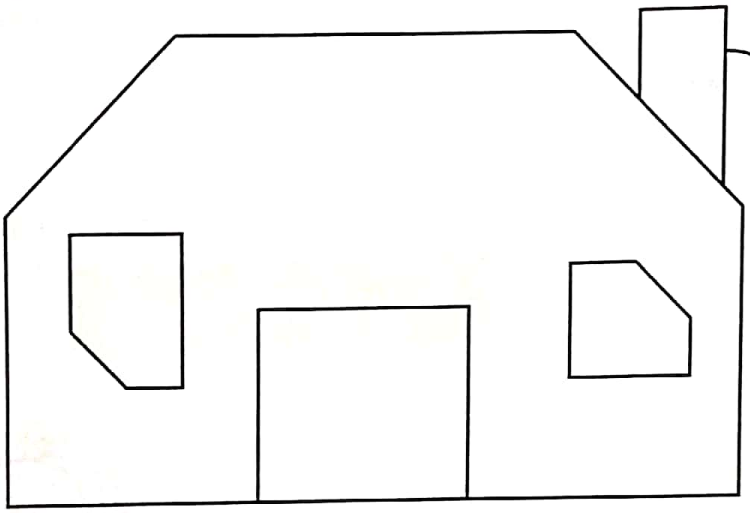

Marque tous les angles droits de cette figure et écris leur nombre.

Il y a ..... angles droits.

3

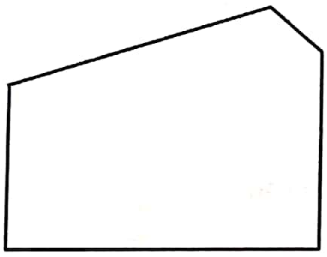

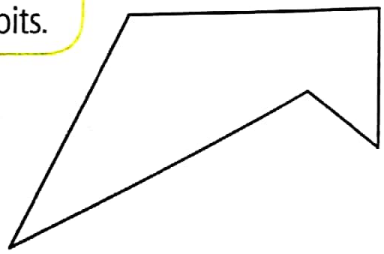

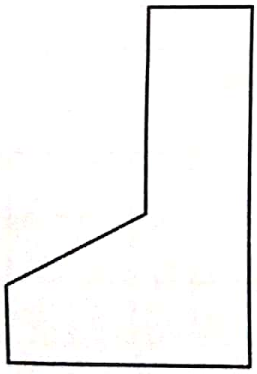

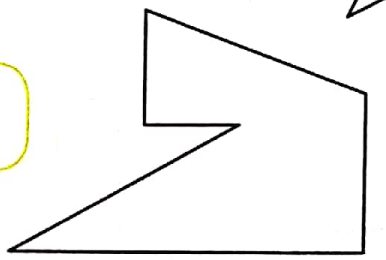

Colorie le polygone et sa description d'une même couleur. Pour t'aider, tu peux marquer les angles droits.

J'ai 6 côtés
et 2 angles droits.

J'ai 6 côtés
et 4 angles droits.

J'ai 5 côtés
et 1 angle droit.

J'ai 5 côtés
et 2 angles droits.

Scanné avec CamScanner